FICHA DE TRABALHO

MATEMÁTICA

Nome _____

Data _____/_____/_____

1.

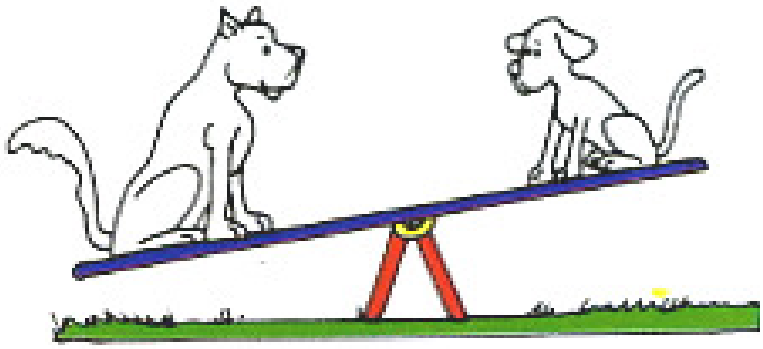

Pinta o cão mais pesado.

2.

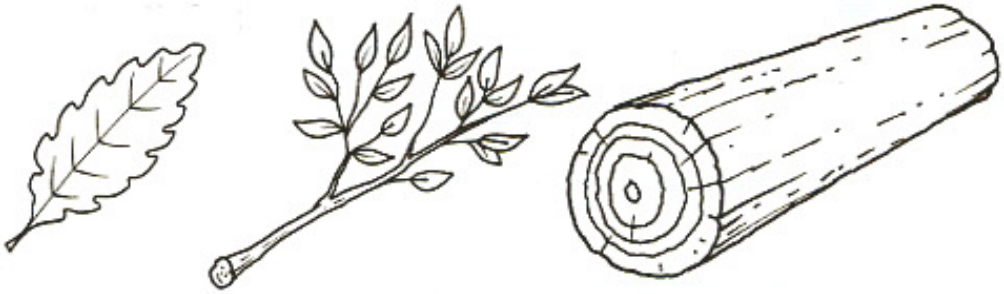

Pinta o objecto mais leve.

3.

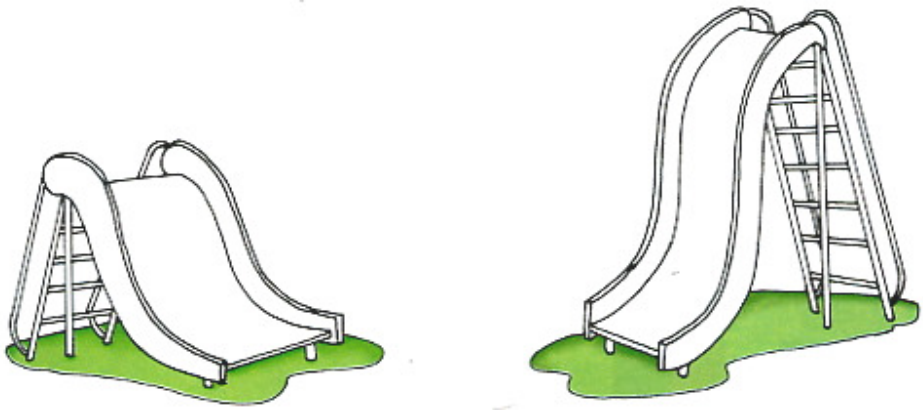

Pinta o escorrega mais estreito e desenha-te no escorrega mais largo.

4.

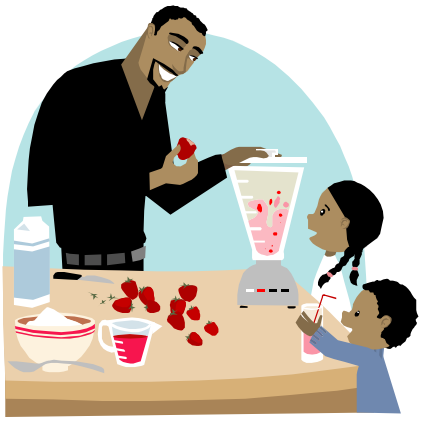

Assinala a pessoa mais alta.

5.

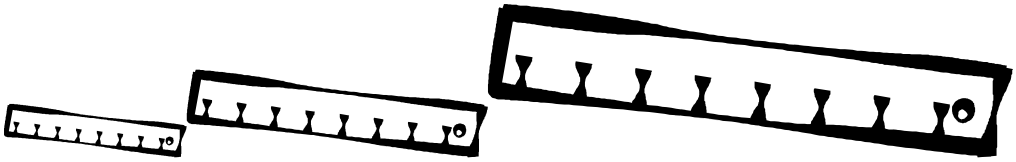

Pinta a régua mais comprida.

6.

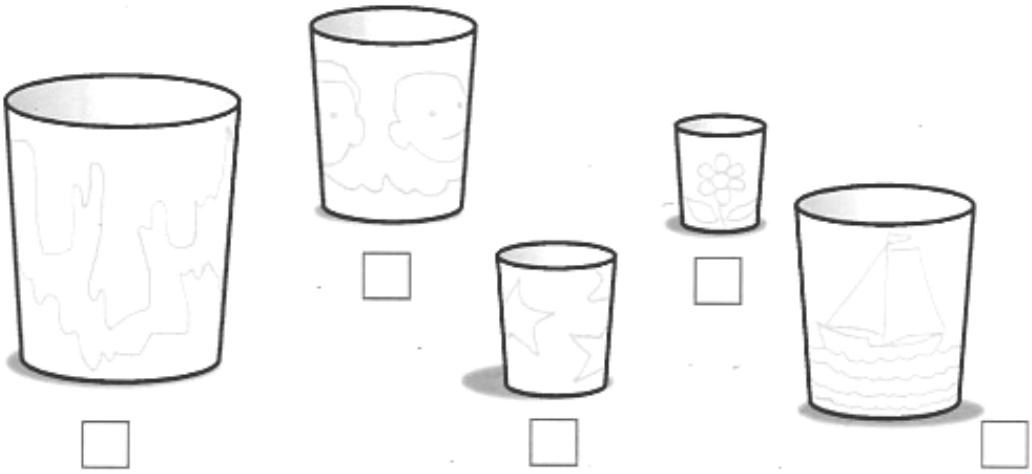

Assinala e pinta o copo maior.